Der Zahlenraum bis 10

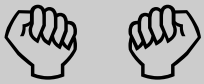

Kennst Du diese Zahl?

0

Male die der oben geschriebenen Zahl entsprechende Anzahl Punkte an!

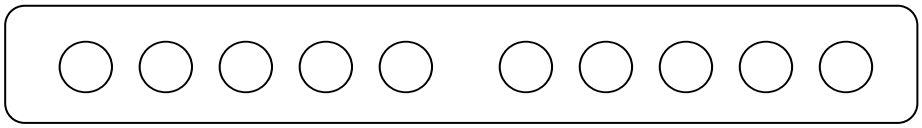

Schreibe die Zahl!

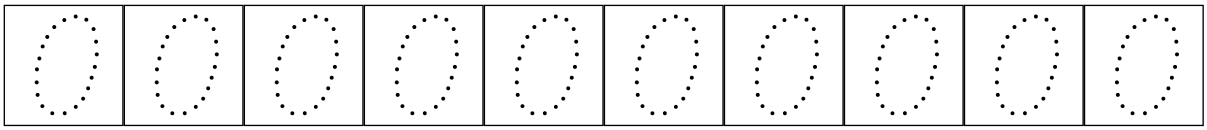

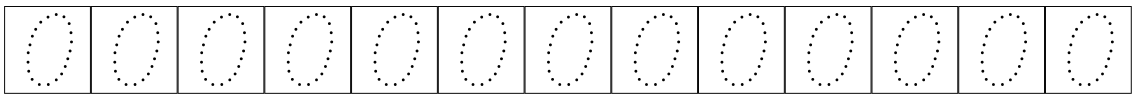

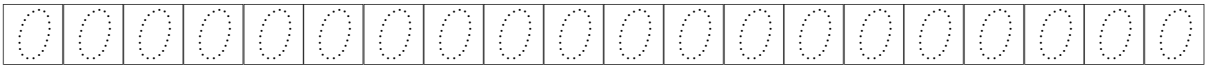

Verwendete Schriftarten aus dem Eugen Traeger Verlag:
ET DN V0
ET_MPICo
ET_MVABY
ET_MDNO
ET_MVABP

© http://www.bornoli.de

Der Zahlenraum bis 10

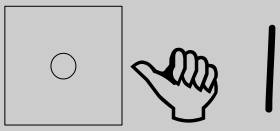

Kennst Du diese Zahl?

1

Male die der oben geschriebenen Zahl entsprechende Anzahl Punkte an!

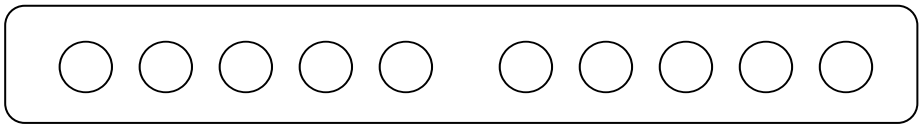

Schreibe die Zahl!

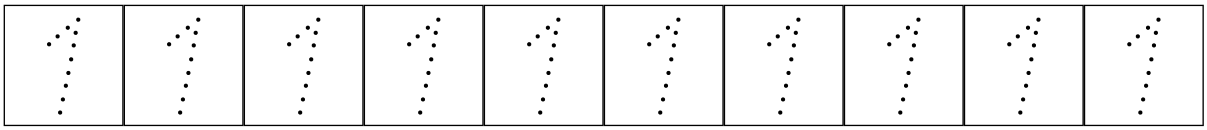

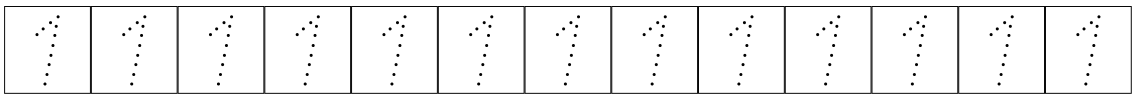

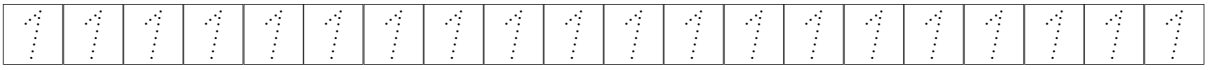

Verwendete Schriftarten aus dem Eugen Traeger Verlag:
ET DN V0
ET_MPICo
ET_MVABY
ET_MDNO
ET_MVABP

© http://www.bornoli.de

Der Zahlenraum bis 10

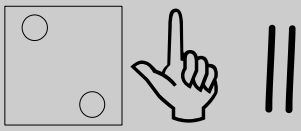

Kennst Du diese Zahl?

2

Male die der oben geschriebenen Zahl entsprechende Anzahl Punkte an!

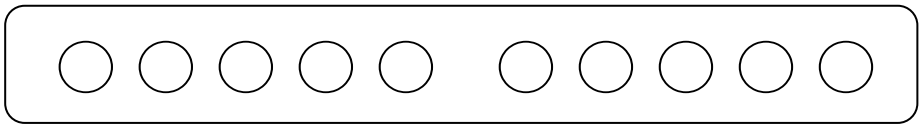

Schreibe die Zahl!

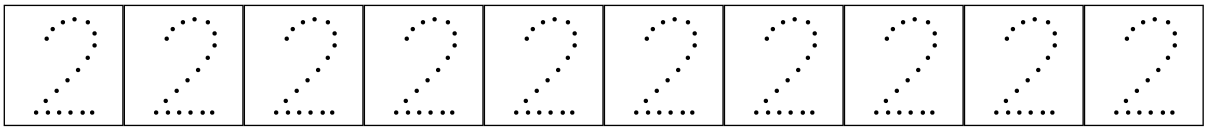

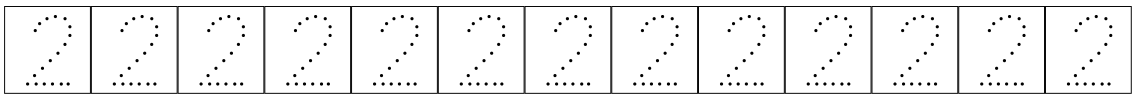

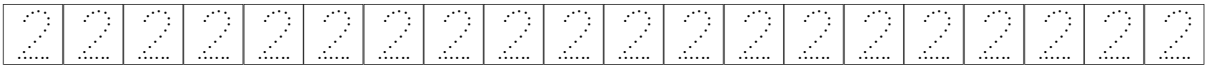

Verwendete Schriftarten aus dem Eugen Traeger Verlag:
ET DN V0
ET_MPICo
ET_MVABY
ET_MDNO
ET_MVABP

© http://www.bornoli.de

Der Zahlenraum bis 10

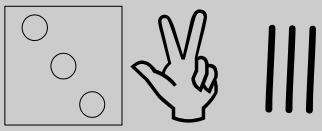

Kennst Du diese Zahl?

3

Male die der oben geschriebenen Zahl entsprechende Anzahl Punkte an!

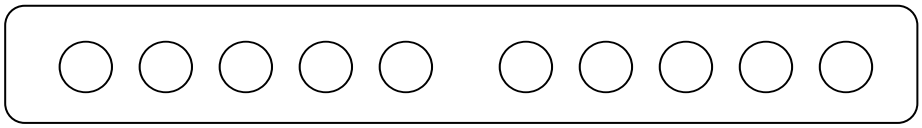

Schreibe die Zahl!

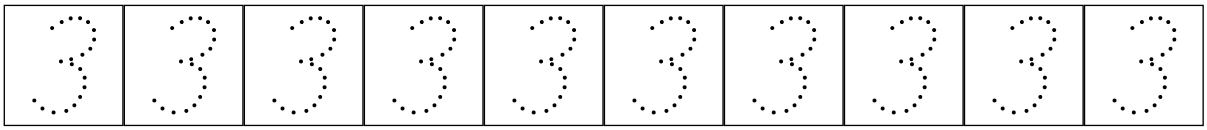

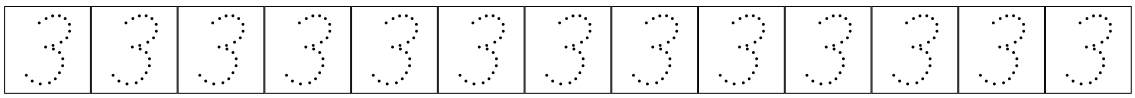

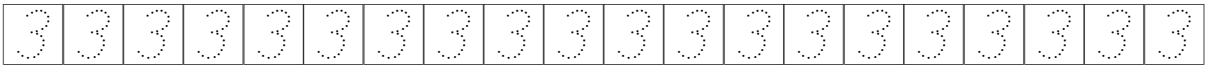

Verwendete Schriftarten aus dem Eugen Traeger Verlag:
ET DN V0
ET_MPICo
ET_MVABY
ET_MDNO
ET_MVABP

© http://www.bornoli.de

Der Zahlenraum bis 10

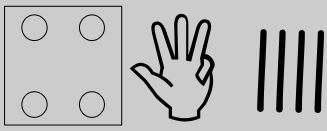

Kennst Du diese Zahl?

4

Male die der oben geschriebenen Zahl entsprechende Anzahl Punkte an!

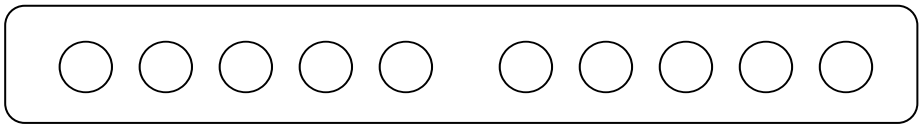

Schreibe die Zahl!

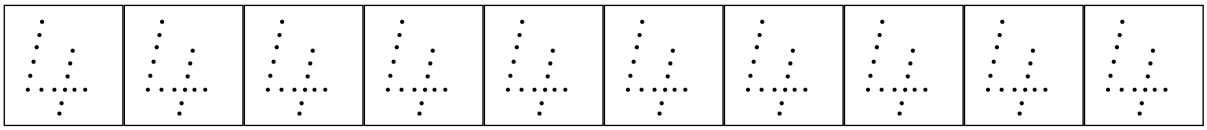

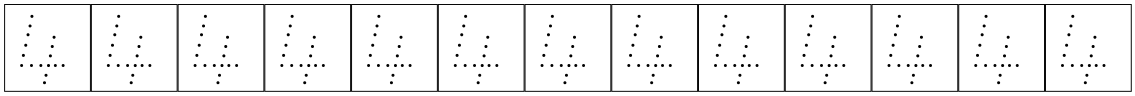

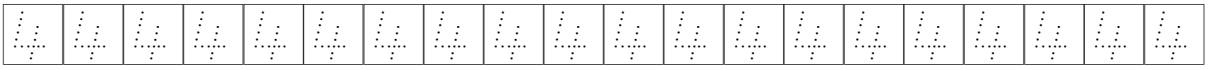

Verwendete Schriftarten aus dem Eugen Traeger Verlag:
ET DN V0
ET_MPICo
ET_MVABY
ET_MDNO
ET_MVABP

© http://www.bornoli.de

Der Zahlenraum bis 10

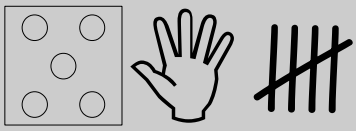

Kennst Du diese Zahl?

5

Male die der oben geschriebenen Zahl entsprechende Anzahl Punkte an!

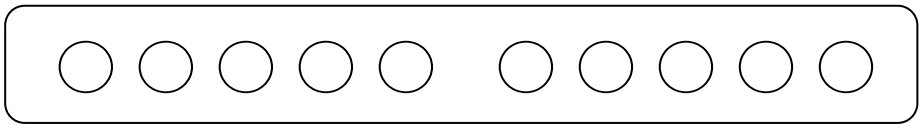

Schreibe die Zahl!

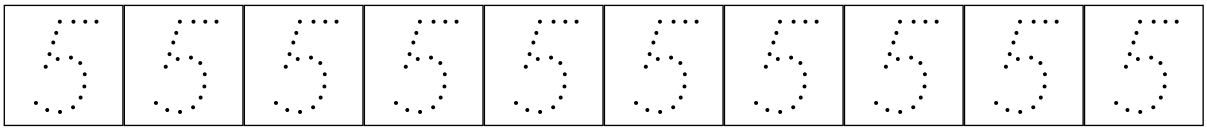

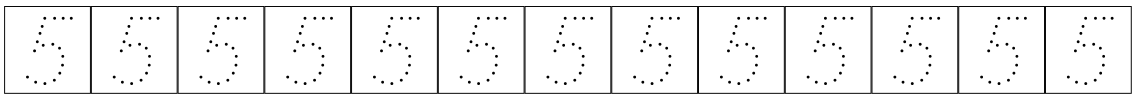

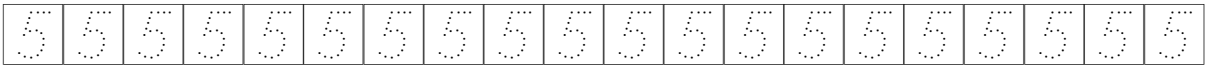

Verwendete Schriftarten aus dem Eugen Traeger Verlag:
ET DN V0
ET_MPICo
ET_MVABY
ET_MDNO
ET_MVABP

© http://www.bornoli.de

Der Zahlenraum bis 10

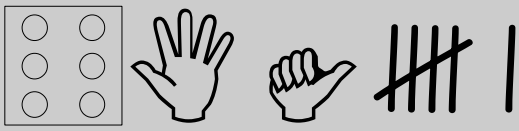

Kennst Du diese Zahl?

6

Male die der oben geschriebenen Zahl entsprechende Anzahl Punkte an!

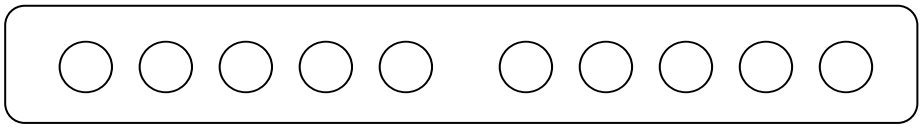

Schreibe die Zahl!

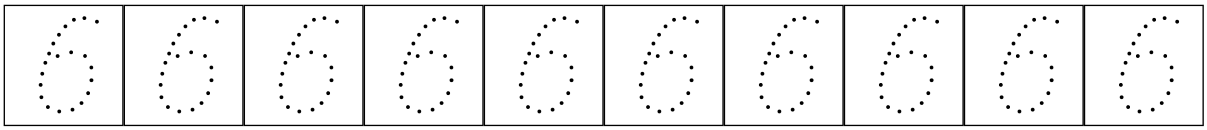

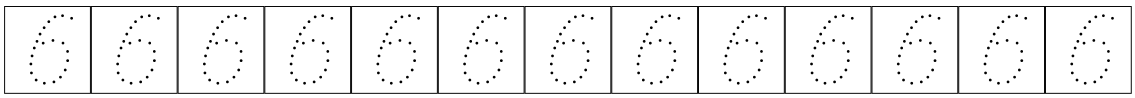

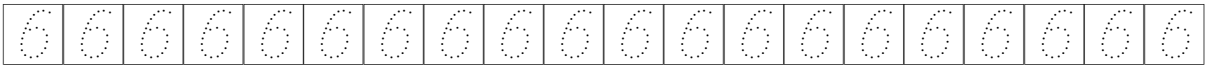

Verwendete Schriftarten aus dem Eugen Traeger Verlag:
ET DN V0
ET_MPICo
ET_MVABY
ET_MDNO
ET_MVABP

© http://www.bornoli.de

Der Zahlenraum bis 10

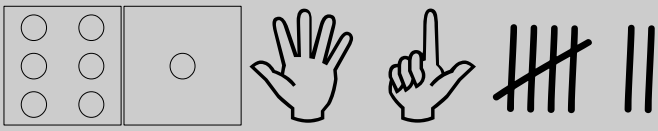

Kennst Du diese Zahl?

7

Male die der oben geschriebenen Zahl entsprechende Anzahl Punkte an!

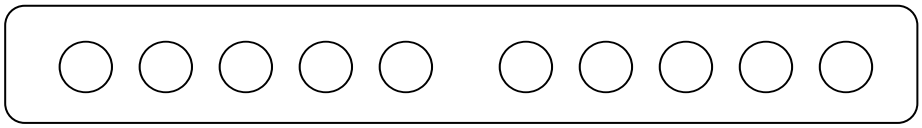

Schreibe die Zahl!

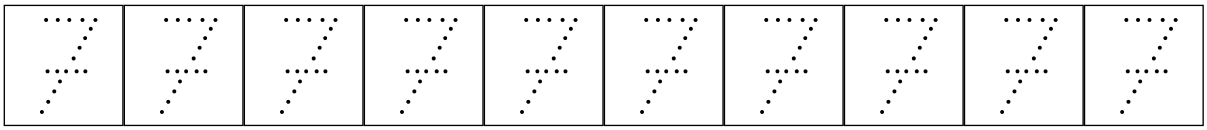

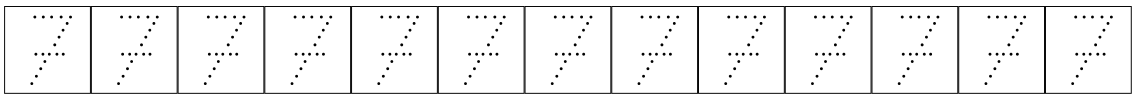

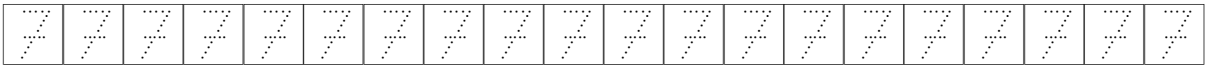

Verwendete Schriftarten aus dem Eugen Traeger Verlag:
ET DN V0
ET_MPICo
ET_MVABY
ET_MDNO
ET_MVABP

© http://www.bornoli.de

Der Zahlenraum bis 10

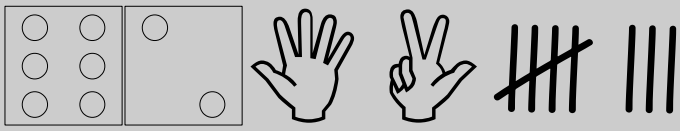

Kennst Du diese Zahl?

8

Male die der oben geschriebenen Zahl entsprechende Anzahl Punkte an!

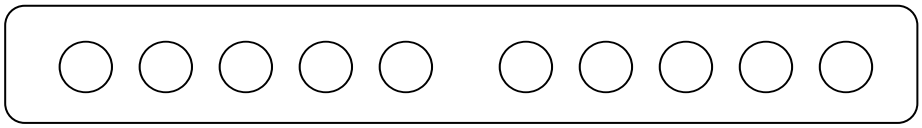

Schreibe die Zahl!

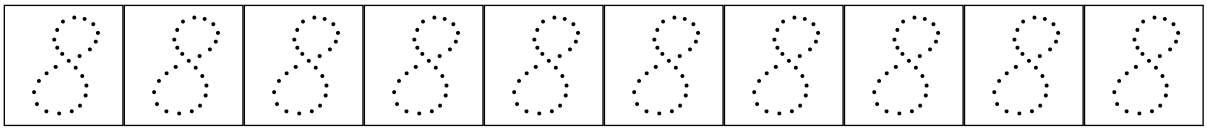

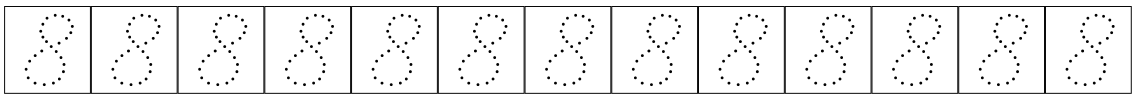

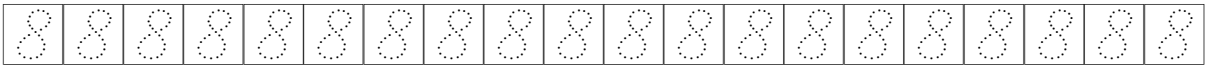

Verwendete Schriftarten aus dem Eugen Traeger Verlag:
ET DN V0
ET_MPICo
ET_MVABY
ET_MDNO
ET_MVABP

© http://www.bornoli.de

Der Zahlenraum bis 10

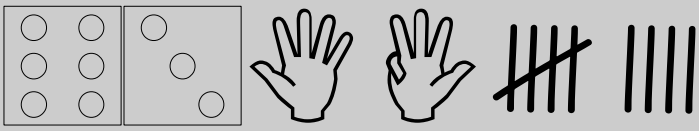

Kennst Du diese Zahl?

9

Male die der oben geschriebenen Zahl entsprechende Anzahl Punkte an!

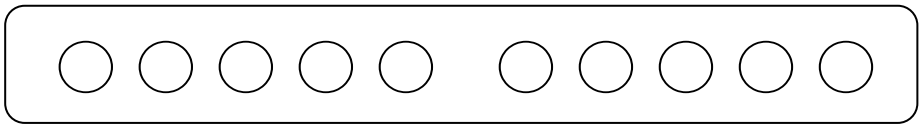

Schreibe die Zahl!

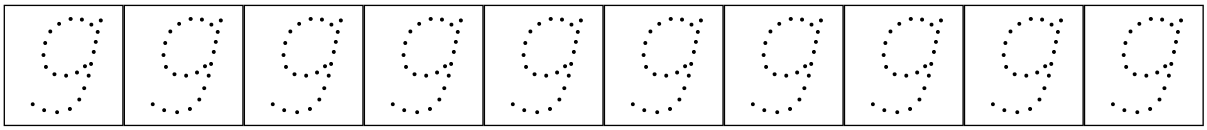

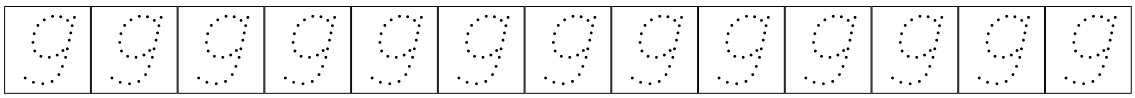

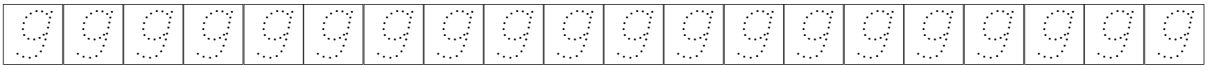

Verwendete Schriftarten aus dem Eugen Traeger Verlag:
ET DN V0
ET_MPICo
ET_MVABY
ET_MDNO
ET_MVABP

© http://www.bornoli.de

Der Zahlenraum bis 10

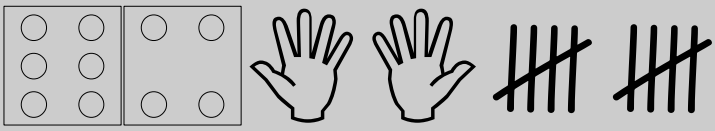

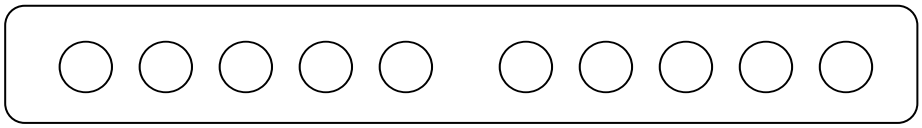

Kennst Du diese Zahl?

1	0

Male die der oben geschriebenen Zahl entsprechende Anzahl Punkte an!

Schreibe die Zahl!

1	0		1	0		1	0

1	0		1	0		1	0		1	0

1	0		1	0		1	0		1	0		1	0		1	0		1	0

Verwendete Schriftarten aus dem Eugen Traeger Verlag:
ET DN V0
ET_MPICo
ET_MVABY
ET_MDNO
ET_MVABP

© http://www.bornoli.de