Der Zahlenraum bis 10

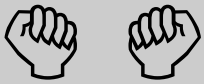

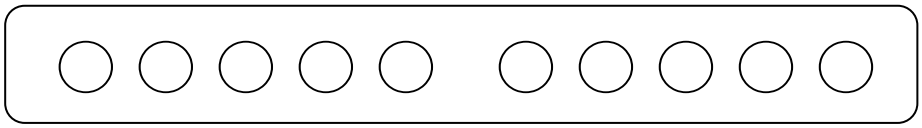

Kennst Du diese Zahl?

0

Male die der oben geschriebenen Zahl entsprechende Anzahl Punkte an!

Schreibe die Zahl!

0 0 0 0 0 0 0 0 0 0

0 0 0 0 0 0 0 0 0 0 0 0 0

0 0 0 0 0 0 0 0 0 0 0 0 0 0 0 0 0 0 0 0

Verwendete Schriftarten aus dem Eugen Traeger Verlag:
ET DN V0
ET_MPICo
ET_MVABY
ET_MDNO

© http://www.bornoli.de

Der Zahlenraum bis 10

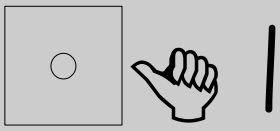

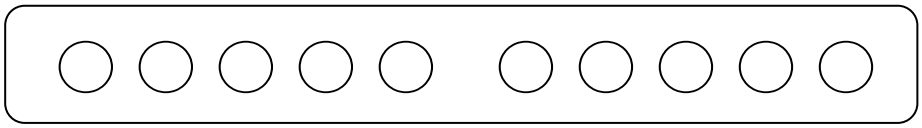

Kennst Du diese Zahl?

1

Male die der oben geschriebenen Zahl entsprechende Anzahl Punkte an!

Schreibe die Zahl!

1	1	1	1	1	1	1	1	1	1

1	1	1	1	1	1	1	1	1	1	1	1	1

1	1	1	1	1	1	1	1	1	1	1	1	1	1	1	1	1	1	1	1

Verwendete Schriftarten aus dem Eugen Traeger Verlag:
ET DN V0
ET_MPICo
ET_MVABY
ET_MDNO

© http://www.bornoli.de

Der Zahlenraum bis 10

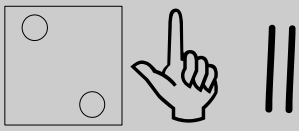

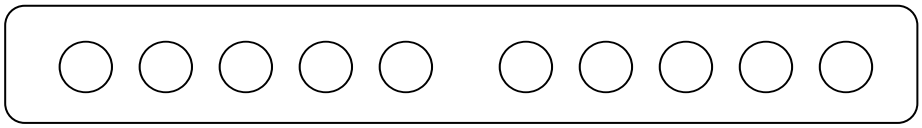

Kennst Du diese Zahl?

2

Male die der oben geschriebenen Zahl entsprechende Anzahl Punkte an!

Schreibe die Zahl!

2 2 2 2 2 2 2 2 2 2

2 2 2 2 2 2 2 2 2 2 2 2 2

2 2 2 2 2 2 2 2 2 2 2 2 2 2 2 2 2 2 2 2

Verwendete Schriftarten aus dem Eugen Traeger Verlag:
ET DN V0
ET_MPICo
ET_MVABY
ET_MDNO

© http://www.bornoli.de

Der Zahlenraum bis 10

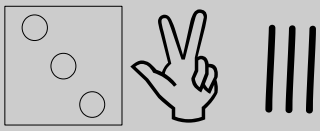

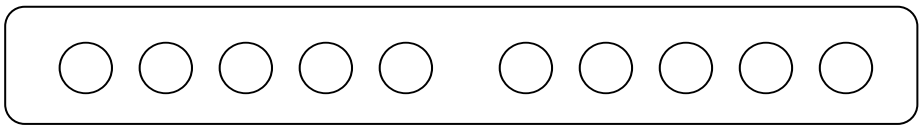

Kennst Du diese Zahl?

3

Male die der oben geschriebenen Zahl entsprechende Anzahl Punkte an!

Schreibe die Zahl!

3	3	3	3	3	3	3	3	3	3

3	3	3	3	3	3	3	3	3	3	3	3	3

3	3	3	3	3	3	3	3	3	3	3	3	3	3	3	3	3	3	3	3

Verwendete Schriftarten aus dem Eugen Traeger Verlag:
ET DN V0
ET_MPICo
ET_MVABY
ET_MDNO

© http://www.bornoli.de

Der Zahlenraum bis 10

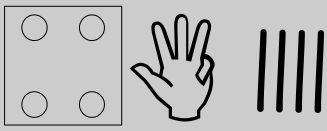

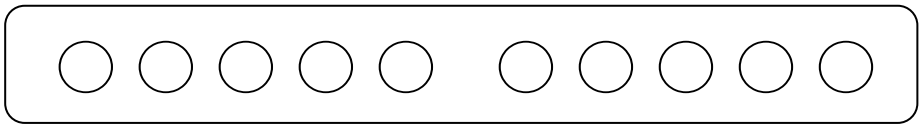

Kennst Du diese Zahl?

4

Male die der oben geschriebenen Zahl entsprechende Anzahl Punkte an!

Schreibe die Zahl!

4	4	4	4	4	4	4	4	4	4

4	4	4	4	4	4	4	4	4	4	4	4	4

4	4	4	4	4	4	4	4	4	4	4	4	4	4	4	4	4	4	4	4

Verwendete Schriftarten aus dem Eugen Traeger Verlag:
ET DN V0
ET_MPICo
ET_MVABY
ET_MDNO

© http://www.bornoli.de

Der Zahlenraum bis 10

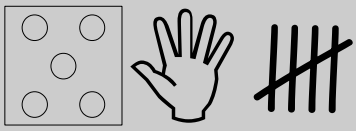

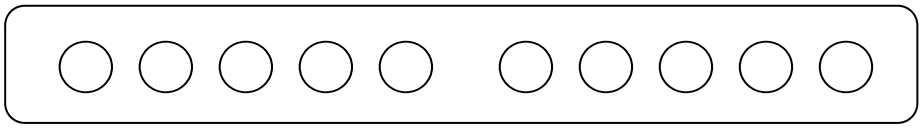

Kennst Du diese Zahl?

5

Male die der oben geschriebenen Zahl entsprechende Anzahl Punkte an!

Schreibe die Zahl!

5 5 5 5 5 5 5 5 5 5

5 5 5 5 5 5 5 5 5 5 5 5 5

5 5 5 5 5 5 5 5 5 5 5 5 5 5 5 5 5 5 5 5

Verwendete Schriftarten aus dem Eugen Traeger Verlag:
ET DN V0
ET_MPICo
ET_MVABY
ET_MDNO

© http://www.bornoli.de

Der Zahlenraum bis 10

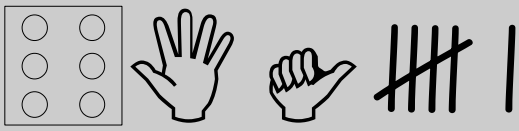

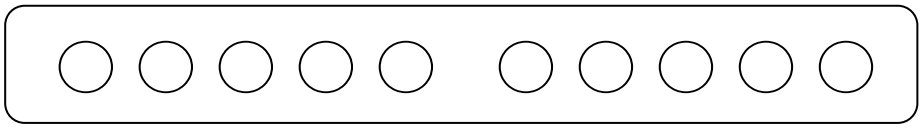

Kennst Du diese Zahl?

6

Male die der oben geschriebenen Zahl entsprechende Anzahl Punkte an!

Schreibe die Zahl!

6 6 6 6 6 6 6 6 6 6

6 6 6 6 6 6 6 6 6 6 6 6 6

6 6 6 6 6 6 6 6 6 6 6 6 6 6 6 6 6 6 6 6

Verwendete Schriftarten aus dem Eugen Traeger Verlag:
ET DN V0
ET_MPICo
ET_MVABY
ET_MDNO

© http://www.bornoli.de

Der Zahlenraum bis 10

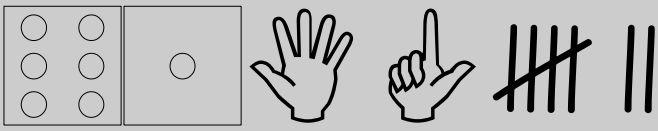

Kennst Du diese Zahl?

7

Male die der oben geschriebenen Zahl entsprechende Anzahl Punkte an!

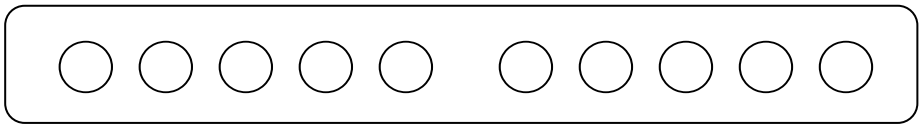

Schreibe die Zahl!

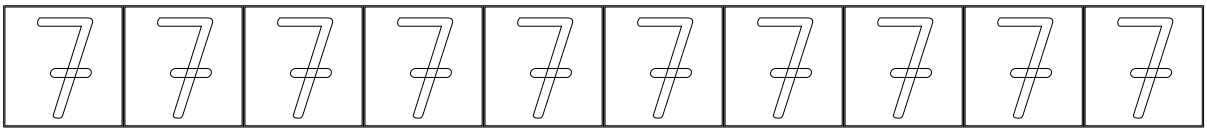

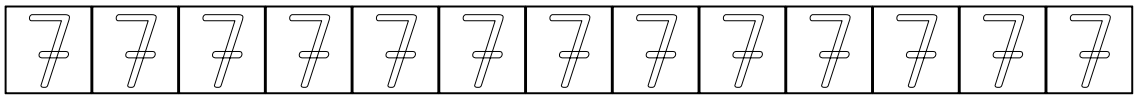

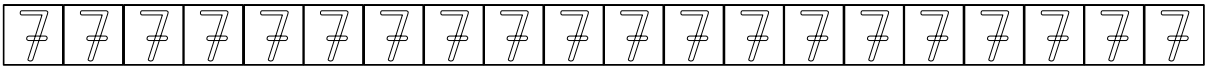

Verwendete Schriftarten aus dem Eugen Traeger Verlag:
ET DN V0
ET_MPICo
ET_MVABY
ET_MDNO

© http://www.bornoli.de

Der Zahlenraum bis 10

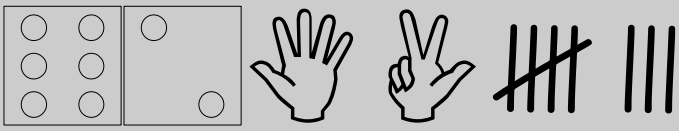

Kennst Du diese Zahl?

8

Male die der oben geschriebenen Zahl entsprechende Anzahl Punkte an!

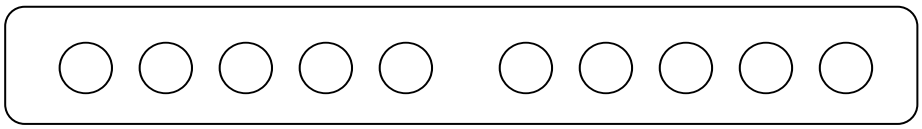

Schreibe die Zahl!

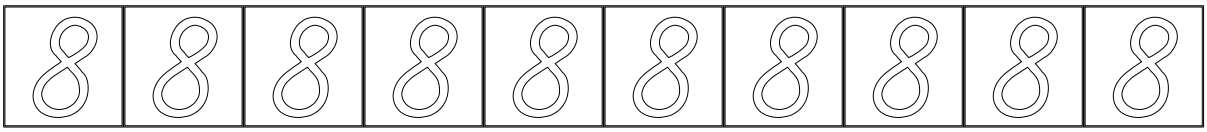

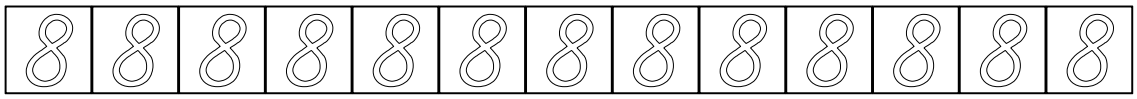

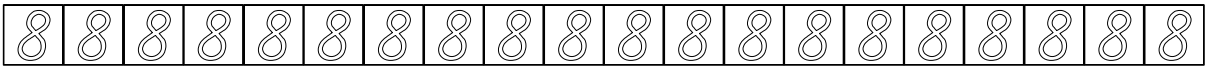

Verwendete Schriftarten aus dem Eugen Traeger Verlag:
ET DN V0
ET_MPICo
ET_MVABY
ET_MDNO

© http://www.bornoli.de

Der Zahlenraum bis 10

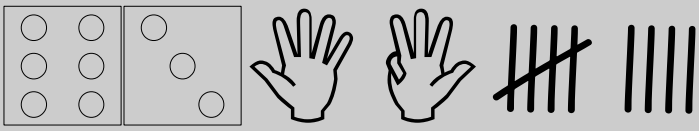

Kennst Du diese Zahl?

9

Male die der oben geschriebenen Zahl entsprechende Anzahl Punkte an!

Schreibe die Zahl!

9 9 9 9 9 9 9 9 9 9

9 9 9 9 9 9 9 9 9 9 9 9 9

9 9 9 9 9 9 9 9 9 9 9 9 9 9 9 9 9 9 9 9

Verwendete Schriftarten aus dem Eugen Traeger Verlag:
ET DN V0
ET_MPICo
ET_MVABY
ET_MDNO

© http://www.bornoli.de

Der Zahlenraum bis 10

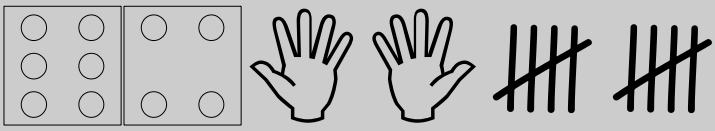

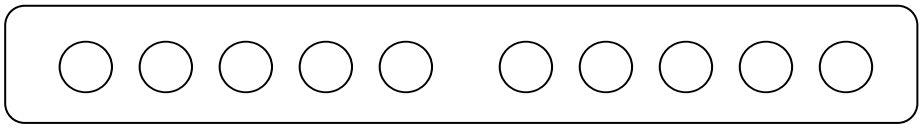

Kennst Du diese Zahl?

1	0

Male die der oben geschriebenen Zahl entsprechende Anzahl Punkte an!

Schreibe die Zahl!

1	0		1	0		1	0

1	0		1	0		1	0		1	0

1	0		1	0		1	0		1	0		1	0		1	0		1	0

Verwendete Schriftarten aus dem Eugen Traeger Verlag:
ET DN V0
ET_MPICo
ET_MVABY
ET_MDNO

© http://www.bornoli.de