Wir rechnen mit dem Euro

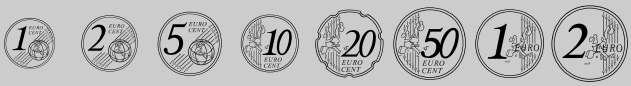

Schreibe immer als Centbetrag und als Eurobetrag!

Beispiel:

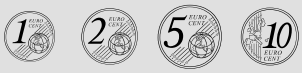

18 ct
0,18 €

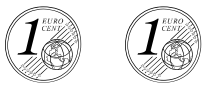

_____ ct
_____ €

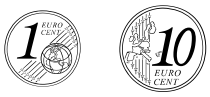

_____ ct
_____ €

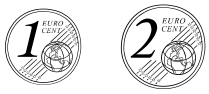

_____ ct
_____ €

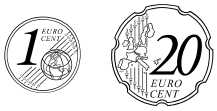

_____ ct
_____ €

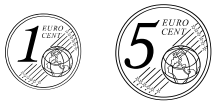

_____ ct
_____ €

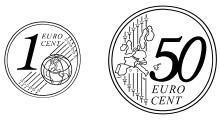

_____ ct
_____ €

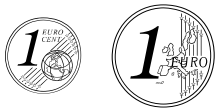

_____ ct
_____ €

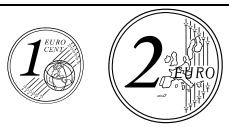

_____ ct
_____ €

Verwendete Schriftarten aus dem Eugen Traeger Verlag:
ET DN V0; ET SN P0; ET_MPICO

© http://www.bornoli.de

Wir rechnen mit dem Euro

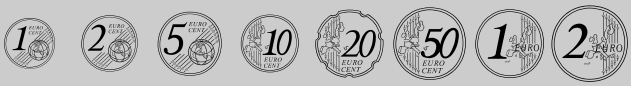

Schreibe immer als Centbetrag und als Eurobetrag!

Beispiel:

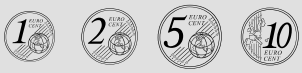

18 ct
0,18 €

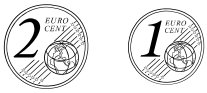

_____ ct
_____ €

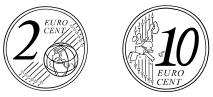

_____ ct
_____ €

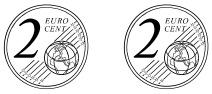

_____ ct
_____ €

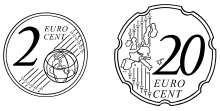

_____ ct
_____ €

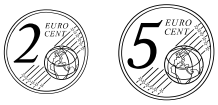

_____ ct
_____ €

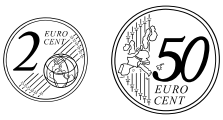

_____ ct
_____ €

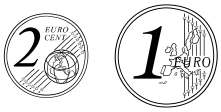

_____ ct
_____ €

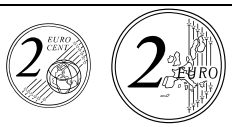

_____ ct
_____ €

Verwendete Schriftarten aus dem Eugen Traeger Verlag:
ET DN V0; ET SN P0; ET_MPICO

© http://www.bornoli.de

Wir rechnen mit dem Euro

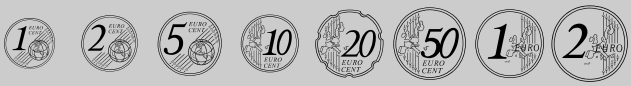

Schreibe immer als Centbetrag und als Eurobetrag!

Beispiel:

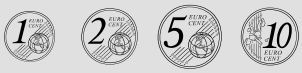

18 ct
0,18 €

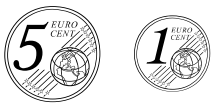

_____ ct
_____ €

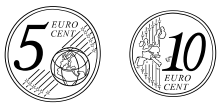

_____ ct
_____ €

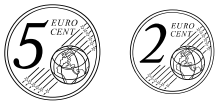

_____ ct
_____ €

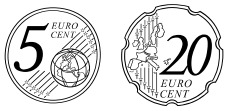

_____ ct
_____ €

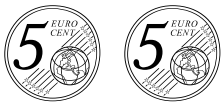

_____ ct
_____ €

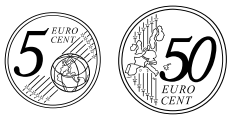

_____ ct
_____ €

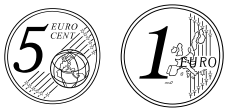

_____ ct
_____ €

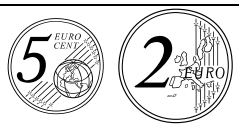

_____ ct
_____ €

Verwendete Schriftarten aus dem Eugen Traeger Verlag:
ET DN V0; ET SN P0; ET_MPICO

© http://www.bornoli.de

Wir rechnen mit dem Euro

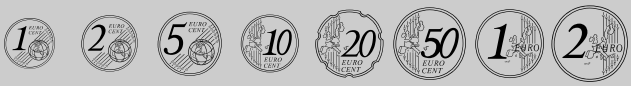

Schreibe immer als Centbetrag und als Eurobetrag!

Beispiel:

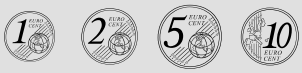

18 ct
0,18 €

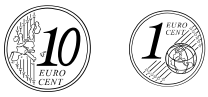

_____ ct

_____ €

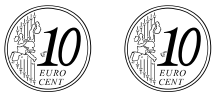

_____ ct

_____ €

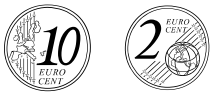

_____ ct

_____ €

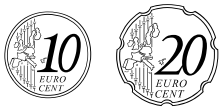

_____ ct

_____ €

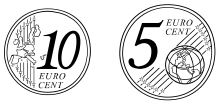

_____ ct

_____ €

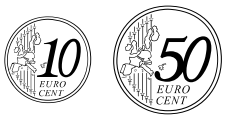

_____ ct

_____ €

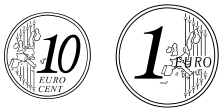

_____ ct

_____ €

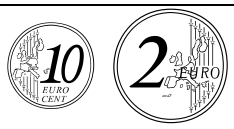

_____ ct

_____ €

Verwendete Schriftarten aus dem Eugen Traeger Verlag:
ET DN V0; ET SN P0; ET_MPICO

© http://www.bornoli.de

Wir rechnen mit dem Euro

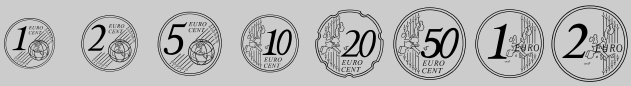

Schreibe immer als Centbetrag und als Eurobetrag!

Beispiel:

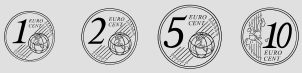

18 ct
0,18 €

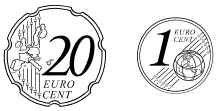

_____ ct

_____ €

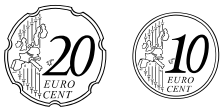

_____ ct

_____ €

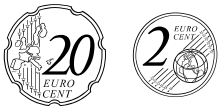

_____ ct

_____ €

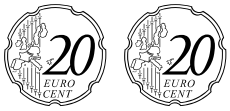

_____ ct

_____ €

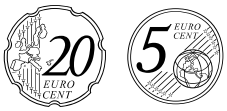

_____ ct

_____ €

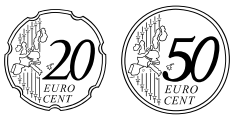

_____ ct

_____ €

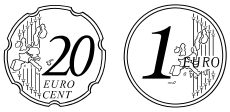

_____ ct

_____ €

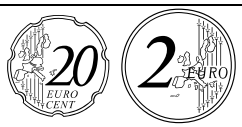

_____ ct

_____ €

Verwendete Schriftarten aus dem Eugen Traeger Verlag:
ET DN V0; ET SN P0; ET_MPICO

© http://www.bornoli.de

Wir rechnen mit dem Euro

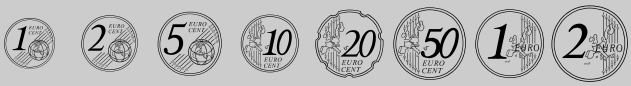

Schreibe immer als Centbetrag und als Eurobetrag!
(Achtung: bei einer Aufgabe passiert etwas Neues!)

Beispiel:

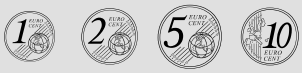

18 ct
0,18 €

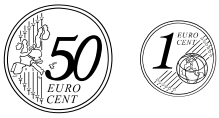

_____ ct
_____ €

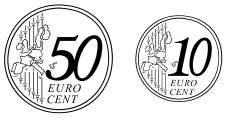

_____ ct
_____ €

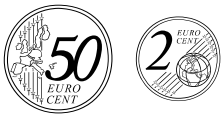

_____ ct
_____ €

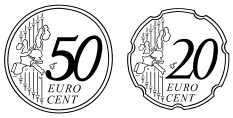

_____ ct
_____ €

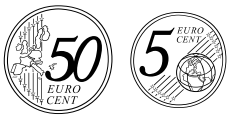

_____ ct
_____ €

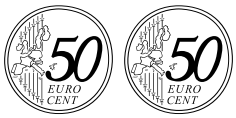

_____ ct
_____ €

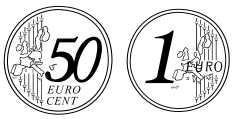

_____ ct
_____ €

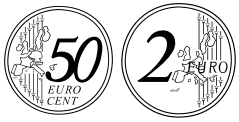

_____ ct
_____ €

Verwendete Schriftarten aus dem Eugen Traeger Verlag:
ET DN V0; ET SN P0; ET_MPICO

© http://www.bornoli.de

Wir rechnen mit dem Euro

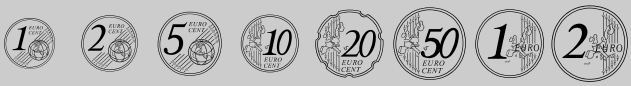

Schreibe immer als Centbetrag und als Eurobetrag!

Beispiel:

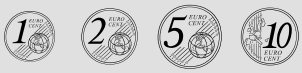

18 ct
0,18 €

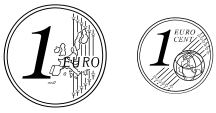

_____ ct

_____ €

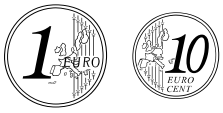

_____ ct

_____ €

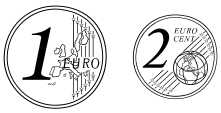

_____ ct

_____ €

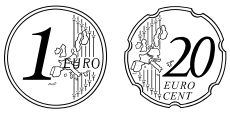

_____ ct

_____ €

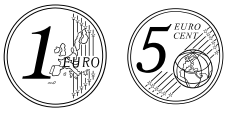

_____ ct

_____ €

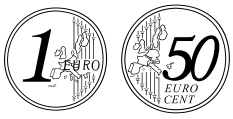

_____ ct

_____ €

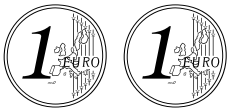

_____ ct

_____ €

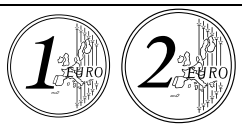

_____ ct

_____ €

Verwendete Schriftarten aus dem Eugen Traeger Verlag:
ET DN V0; ET SN P0; ET_MPICO

© http://www.bornoli.de

Wir rechnen mit dem Euro

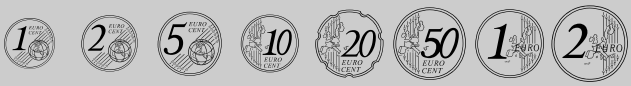

Schreibe immer als Centbetrag und als Eurobetrag!

Beispiel:

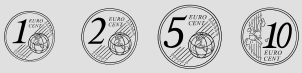

18 ct
0,18 €

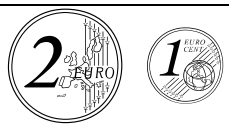

_____ ct

_____ €

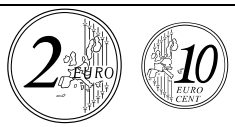

_____ ct

_____ €

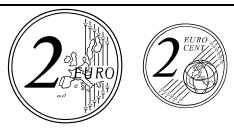

_____ ct

_____ €

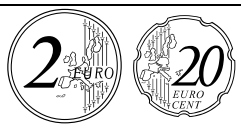

_____ ct

_____ €

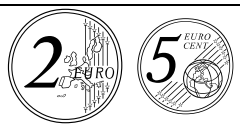

_____ ct

_____ €

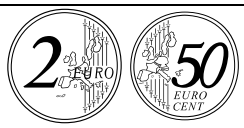

_____ ct

_____ €

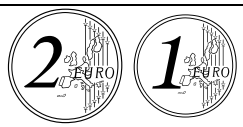

_____ ct

_____ €

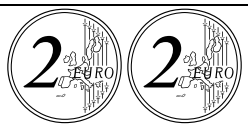

_____ ct

_____ €

Verwendete Schriftarten aus dem Eugen Traeger Verlag:
ET DN V0; ET SN P0; ET_MPICO

© http://www.bornoli.de